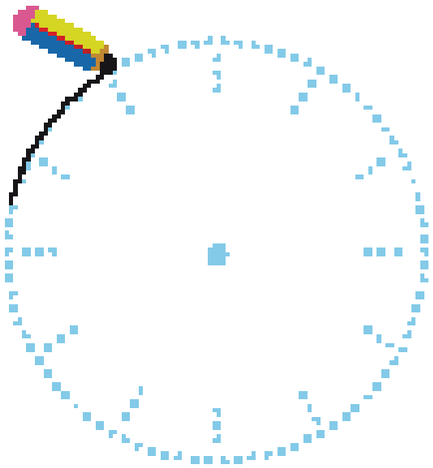

Дорисувайте по пунктираните линии циферблата на часовника.

Ани познава числата на часовника, но се нуждае от вашата помощ, за да ги напише на правилните места.

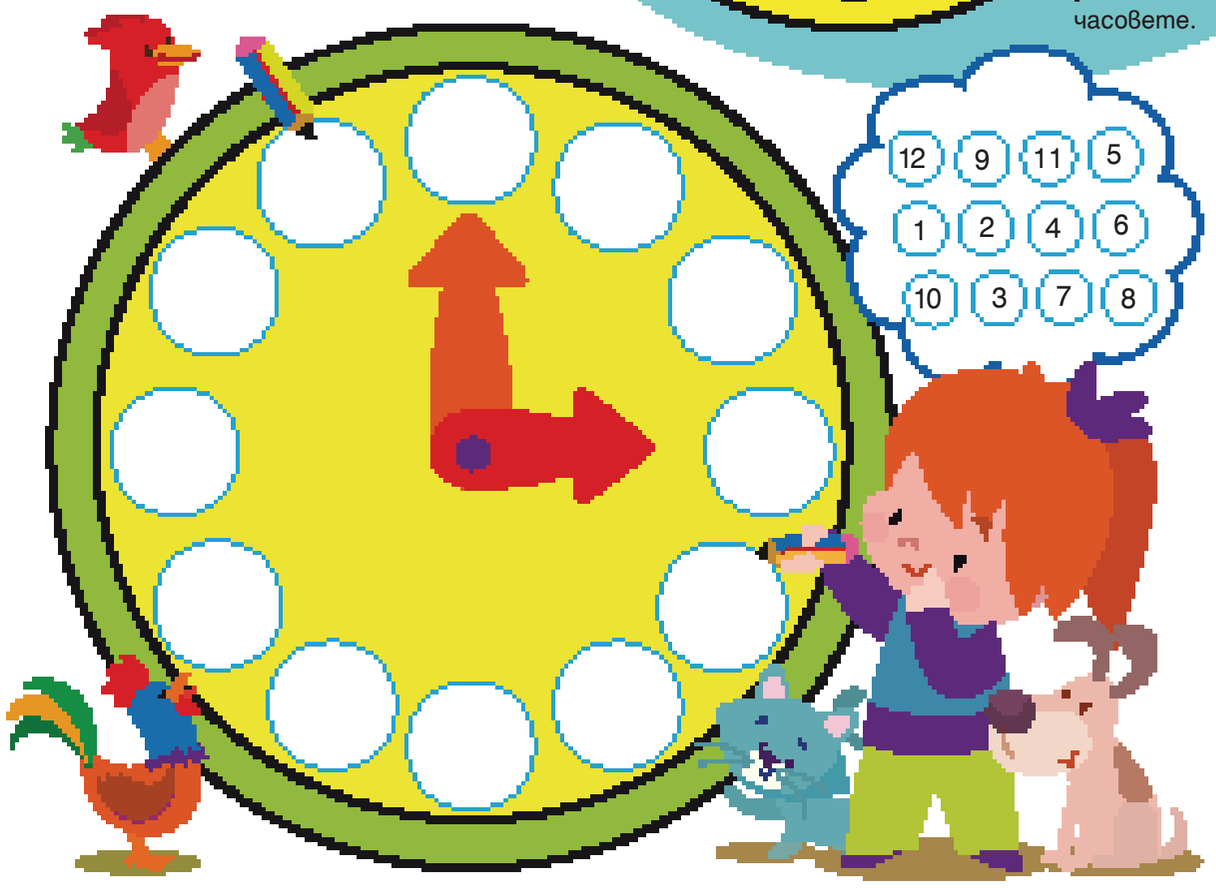

Разгледайте часовника. Напишете числата, като следвате пунктираните линии.

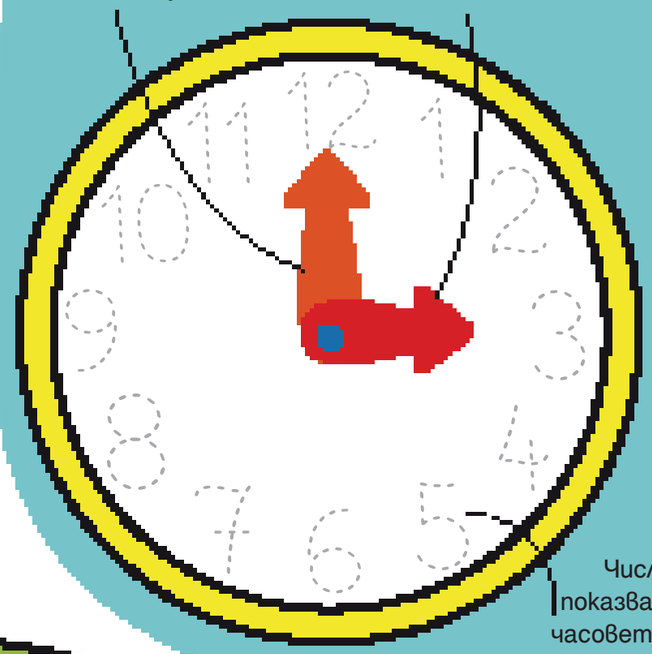

Когато часовникът показва кръгъл час, голямата стрелка сочи към 12. Можете ли да напишете липсващите числа и да нарисувате стрелките?

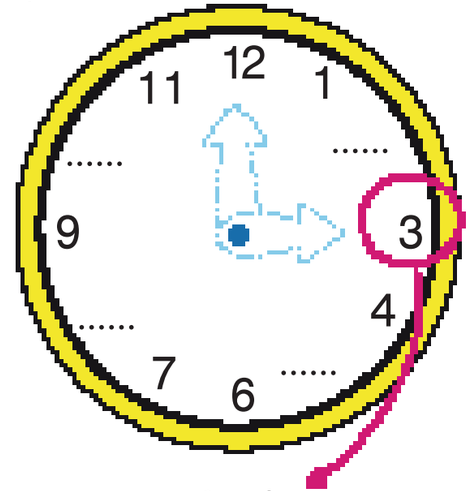

Напишете колко часà показват часовниците и нарисувайте стрелките.

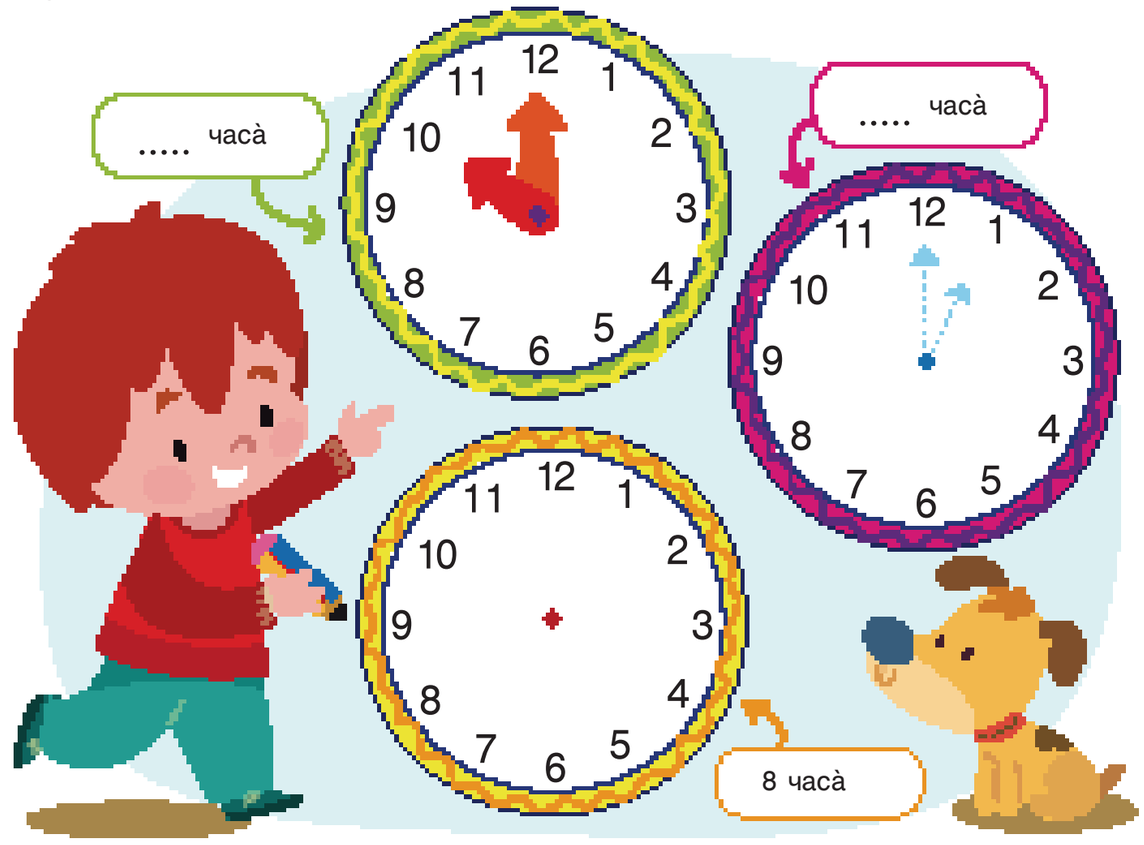

Нарисувайте стрелките на тези часовници и назовете колко часà показват.

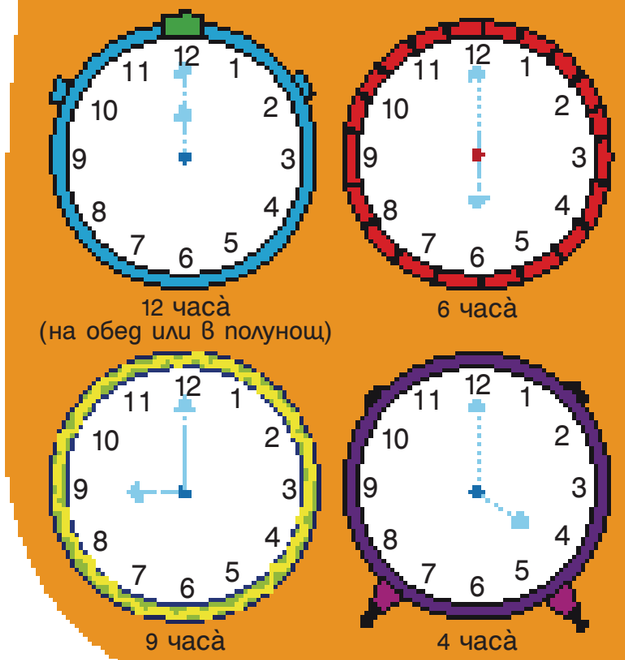

Лили е забравила да навие будилника си. Разберете в колко часà трябва да стане, за да отиде на училище. Нарисувайте стрелките на часовника, за да настроите алармата. (Подсказка: погледнете в тетрадката ѝ)

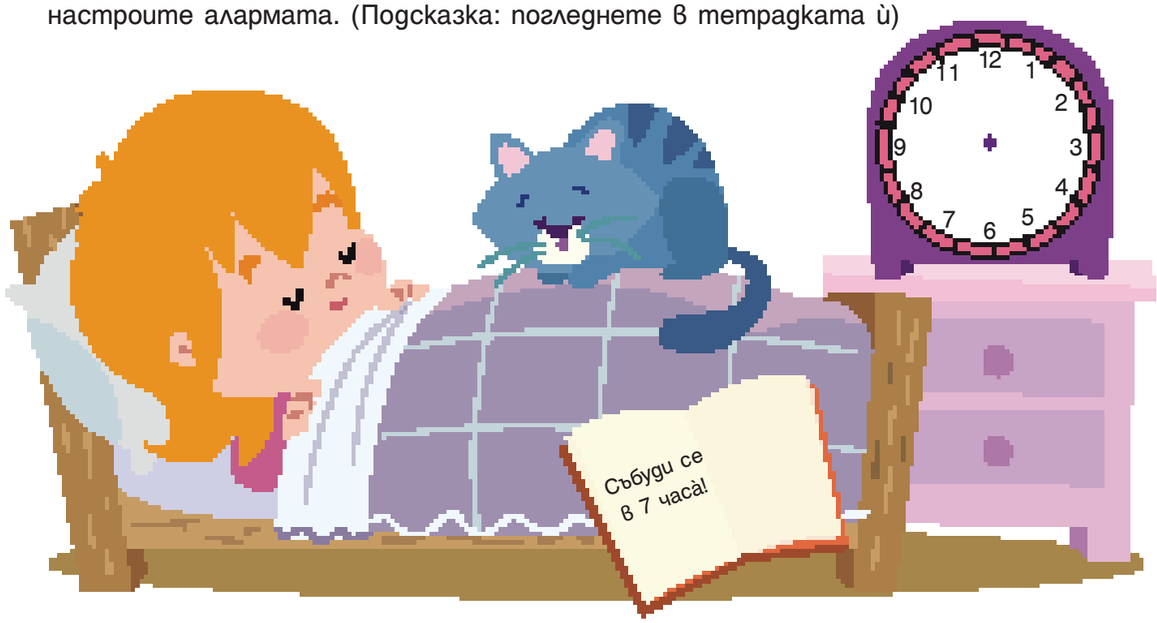

Един от тези часовници не показва времето, написано под него. Зачеркнете го.

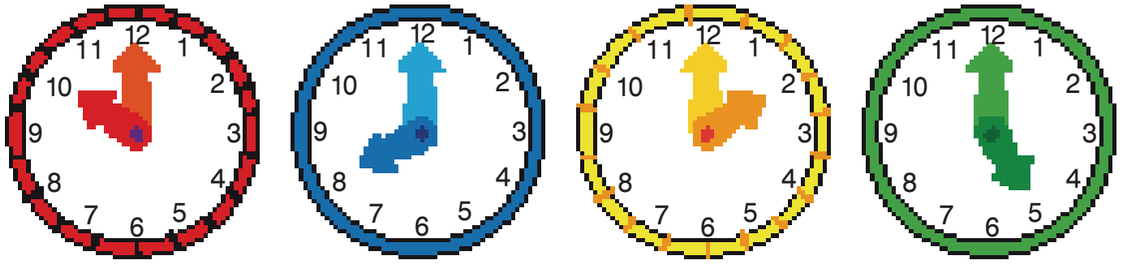

10 часà | 8 часà | 6 часà | 5 часà

Нарисувайте стрелките на часовниците така, че да показват посочения час.

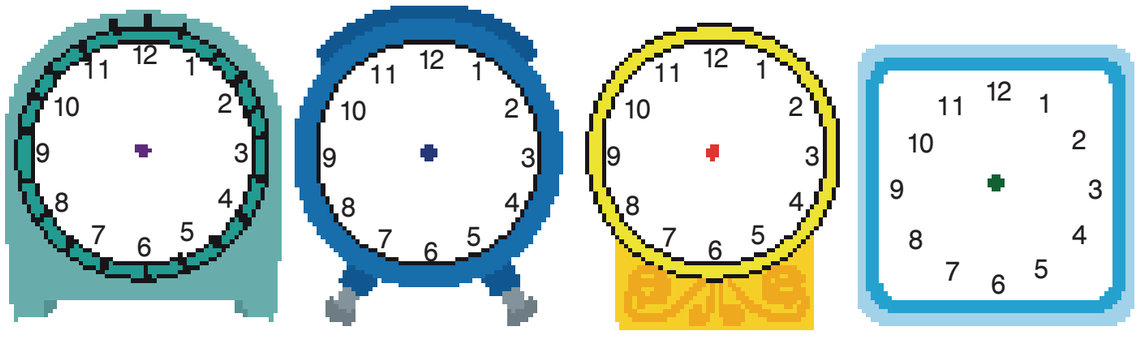

7 часà	3 часà	1 часà	11 часà

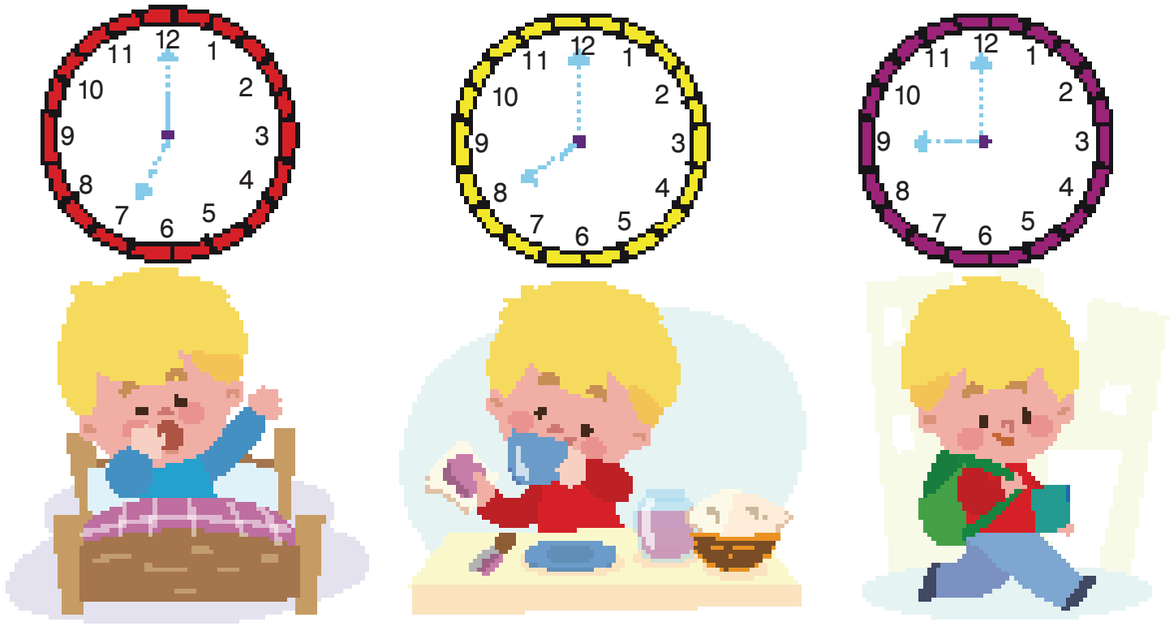

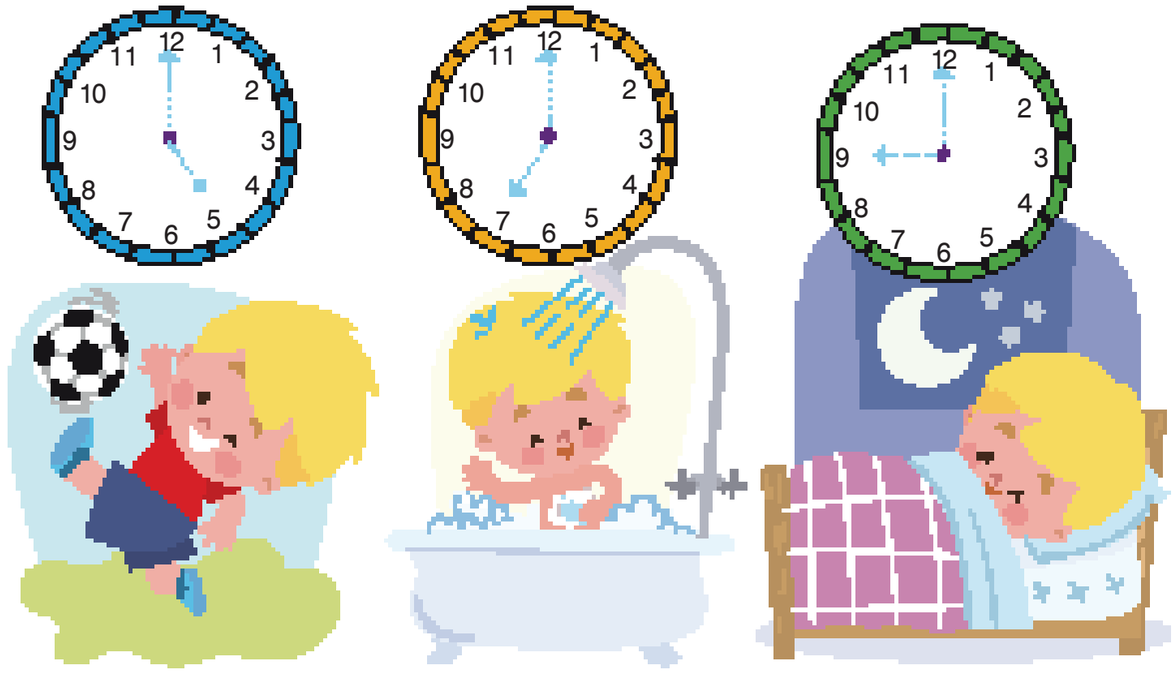

Нарисувайте стрелките на всеки от тези часовници. След това допишете изреченията долу, за да покажете в колко часà Мони извършва всяка дейност.

Мони става от сън в ..... часà.

Мони закусва в ..... часà.

Мони тръгва за училище в ..... часà.

Мони играе футбол в ..... часà.

Мони взема душ в ..... часà.

Мони заспива в ..... часà.